Skattjakt

Följ ledtrådarna och hitta skatten!

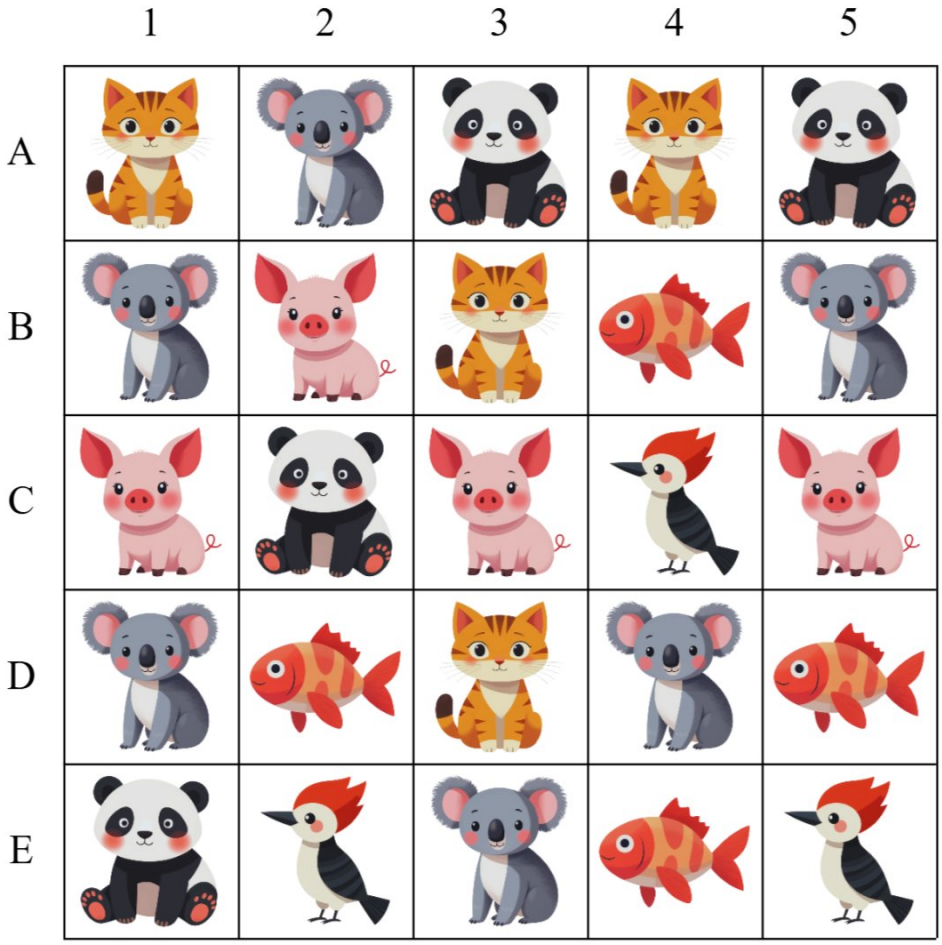

Börja vid D2.
Flytta västerut 1 ruta.
Flytta söderut 1 ruta.
Flytta norrut 2 rutor.
Flytta norrut 1 ruta Var är skatten?

Made with LessonCraftStudio.com