Skattjakt

Följ ledtrådarna och hitta skatten!

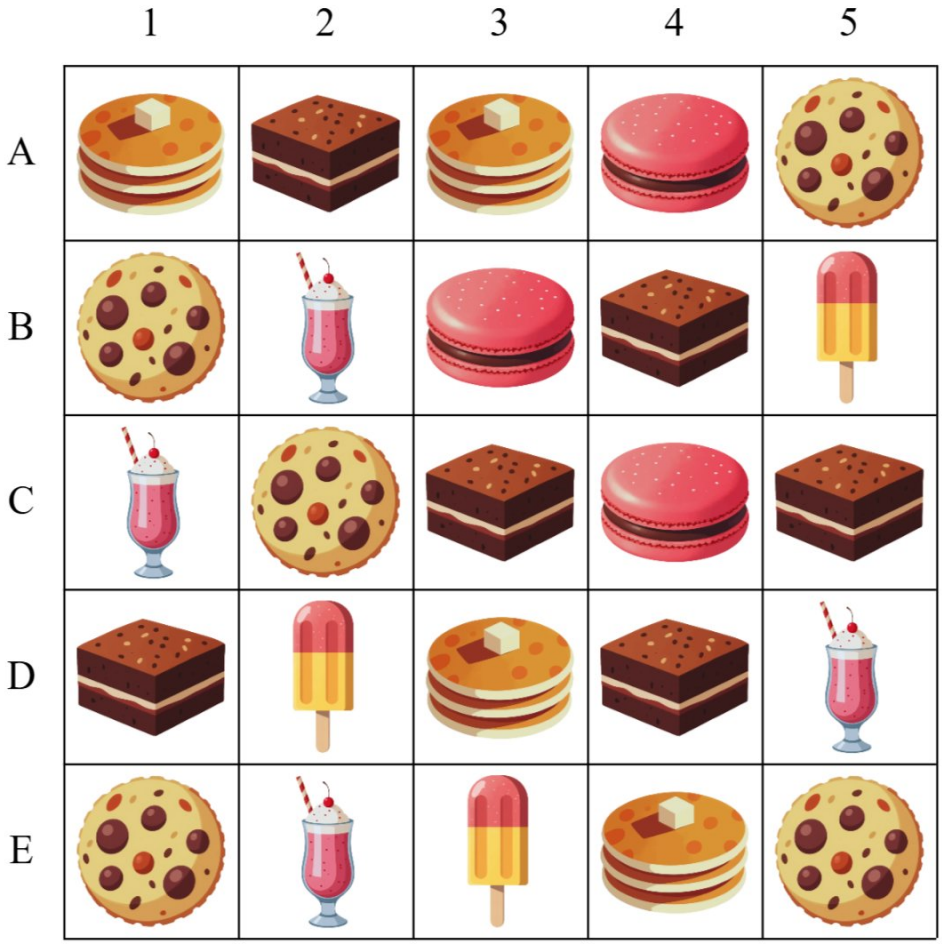

Börja vid E4.
Flytta norrut 3 rutor.
Flytta västerut 3 rutor.
Flytta österut 3 rutor.
Flytta söderut 2 rutor Var är skatten?

Made with LessonCraftStudio.com