Skattjakt

Följ ledtrådarna och hitta skatten!

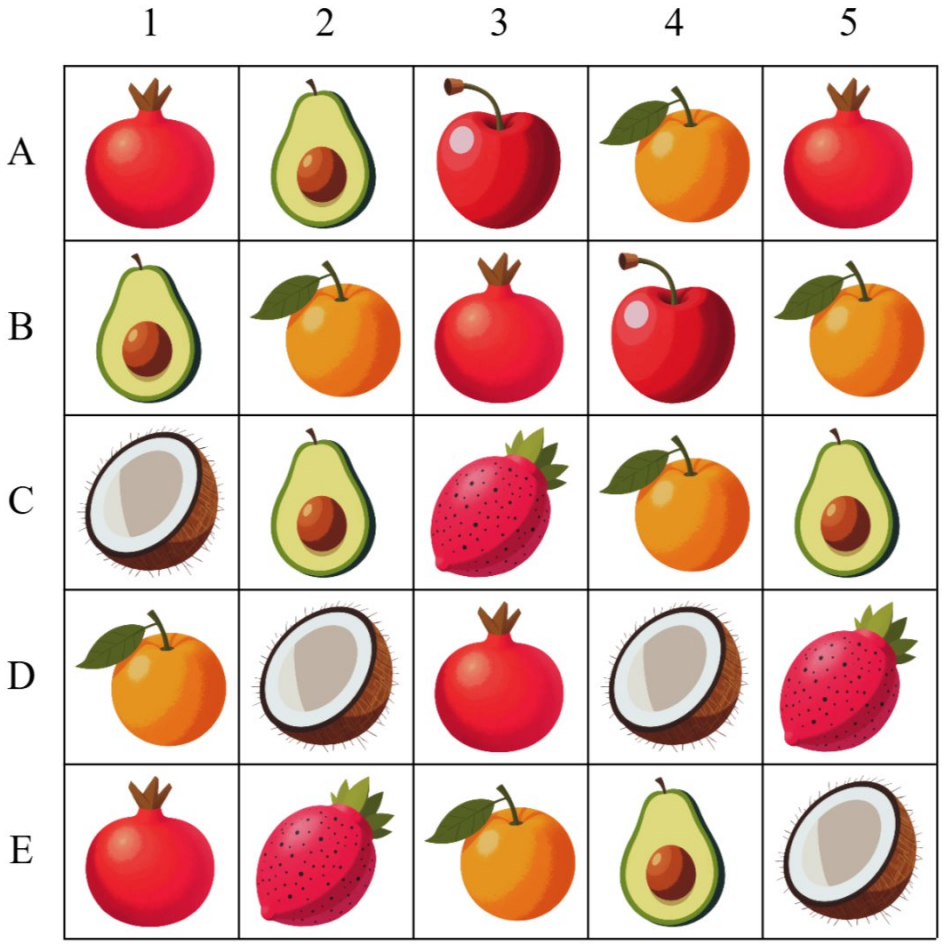

Börja vid D3.
Flytta norrut 3 rutor.
Flytta västerut 1 ruta.
Flytta söderut 1 ruta.
Flytta österut 2 rutor Var är skatten?

Made with LessonCraftStudio.com