# Skattjakt

## Följ ledtrådarna och hitta skatten!

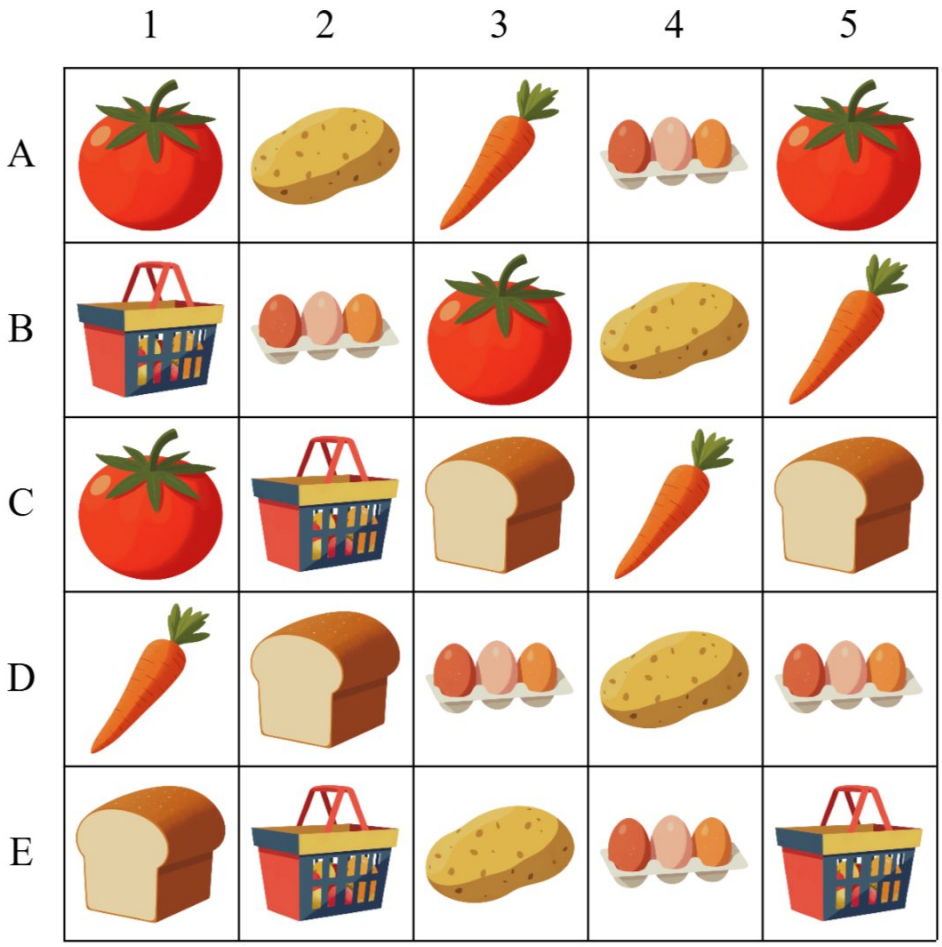

Börja vid C4.
Flytta västerut 3 rutor.
Flytta österut 3 rutor.
Flytta norrut 2 rutor.
Flytta söderut 2 rutor Var är skatten?

Made with LessonCraftStudio.com