Skattjakt

Följ ledtrådarna och hitta skatten!

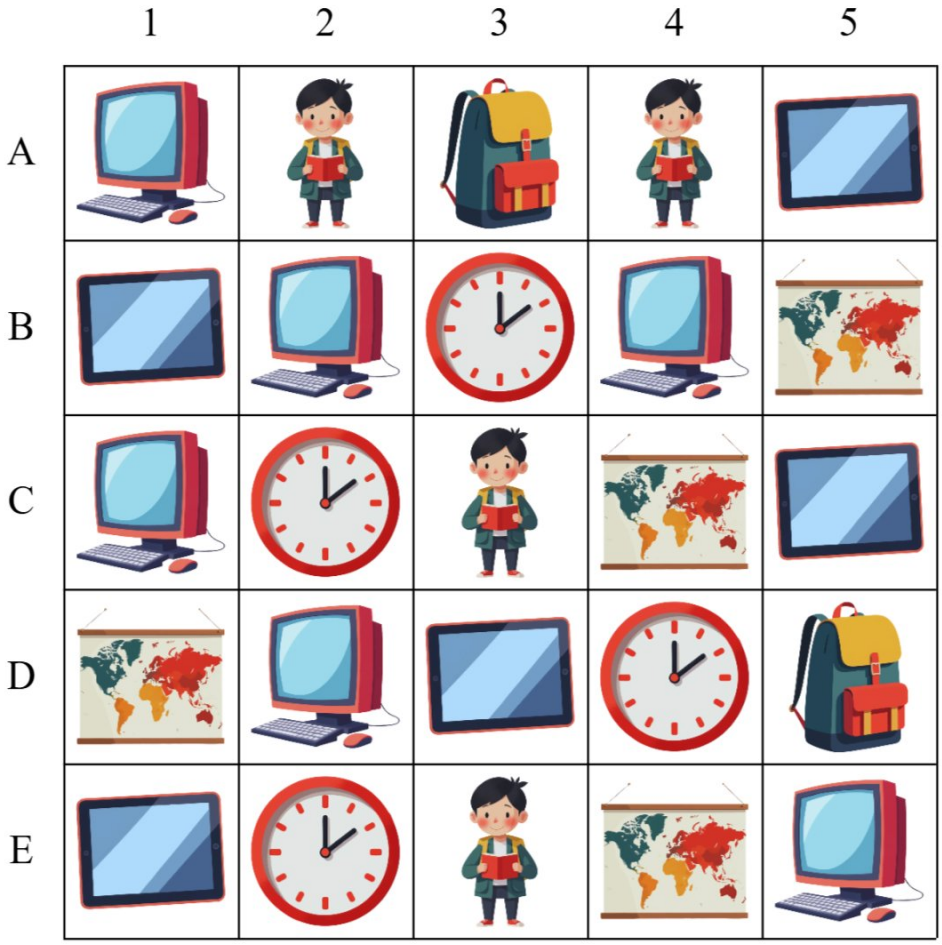

Börja vid C2.
Flytta österut 3 rutor.
Flytta västerut 2 rutor.
Flytta västerut 1 ruta.
Flytta söderut 2 rutor Var är skatten?

Made with LessonCraftStudio.com