# Skattjakt

## Följ ledtrådarna och hitta skatten!

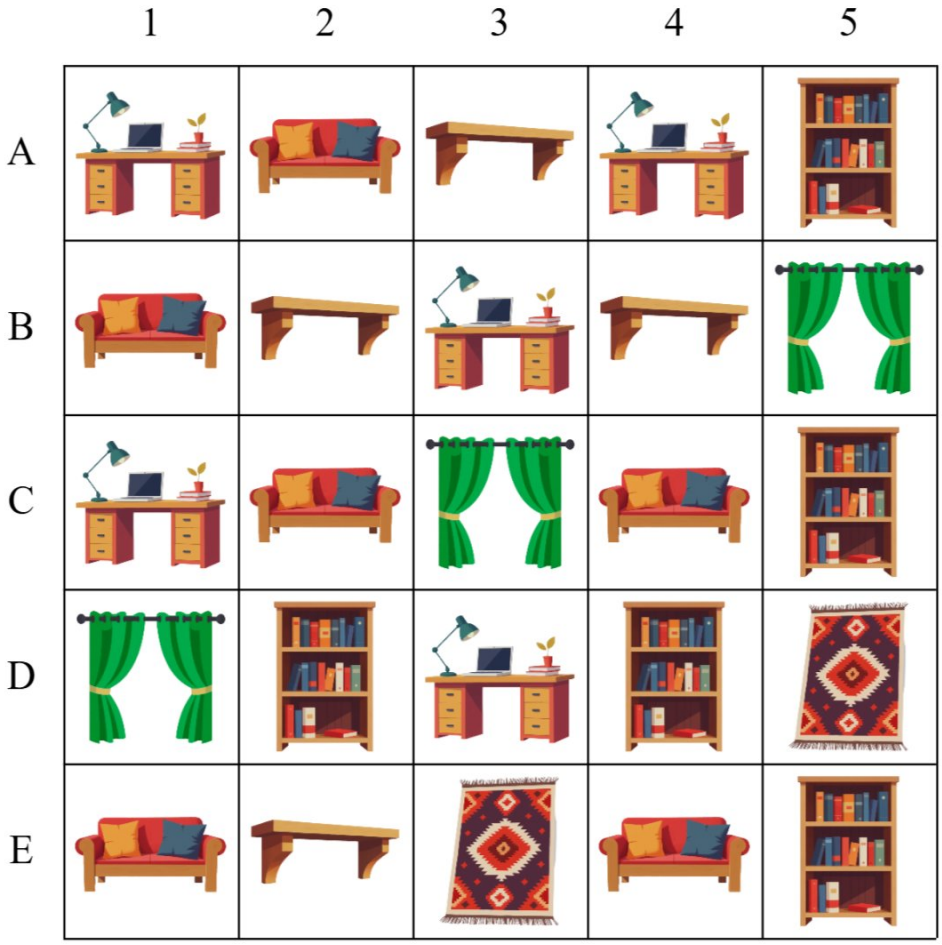

Börja vid C4.
Flytta österut 1 ruta.
Flytta söderut 1 ruta.
Flytta norrut 2 rutor.
Flytta söderut 3 rutor Var är skatten?

Made with LessonCraftStudio.com