Skattjakt

Följ ledtrådarna och hitta skatten!

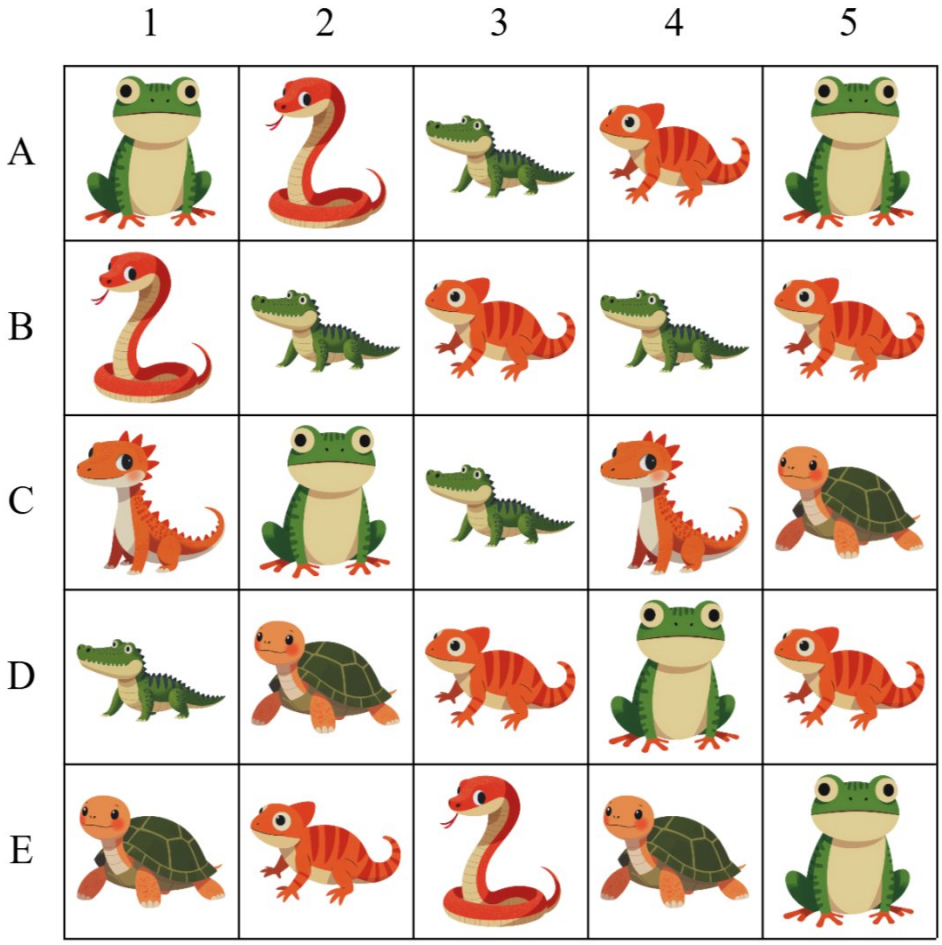

Börja vid C5.
Flytta norrut 1 ruta.
Flytta söderut 1 ruta.
Flytta söderut 1 ruta.
Flytta norrut 2 rutor Var är skatten?

Made with LessonCraftStudio.com