Skattjakt

Följ ledtrådarna och hitta skatten!

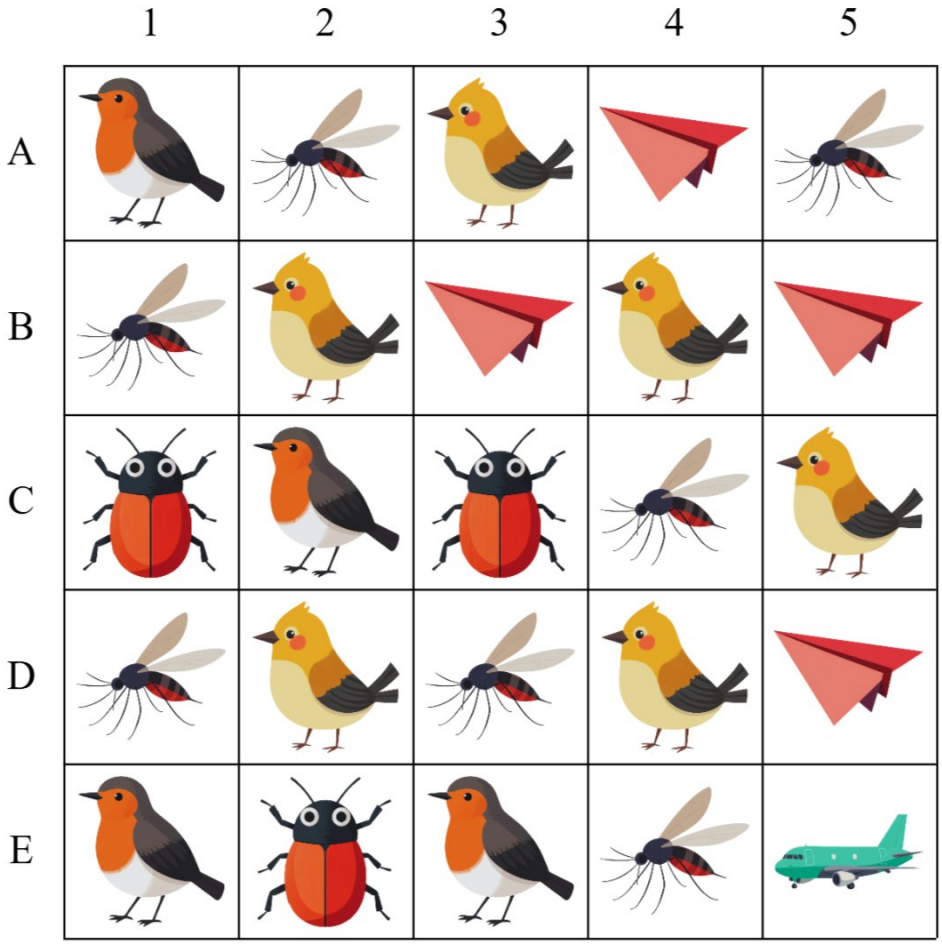

Börja vid E2.
Flytta österut 2 rutor.
Flytta västerut 3 rutor.
Flytta österut 3 rutor.
Flytta västerut 1 ruta Var är skatten?

Made with LessonCraftStudio.com