Skattjakt

Följ ledtrådarna och hitta skatten!

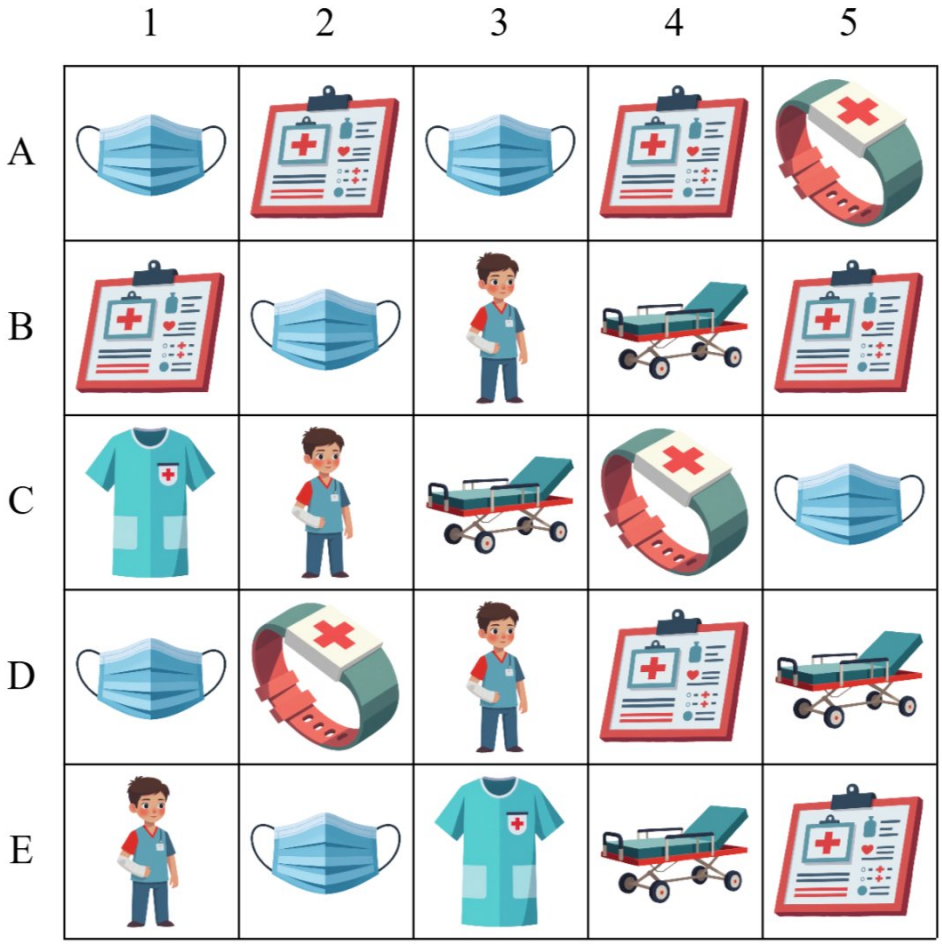

Börja vid C2.
Flytta söderut 1 ruta.
Flytta norrut 3 rutor.
Flytta österut 3 rutor.
Flytta söderut 1 ruta Var är skatten?

Made with LessonCraftStudio.com