Skattjakt

Följ ledtrådarna och hitta skatten!

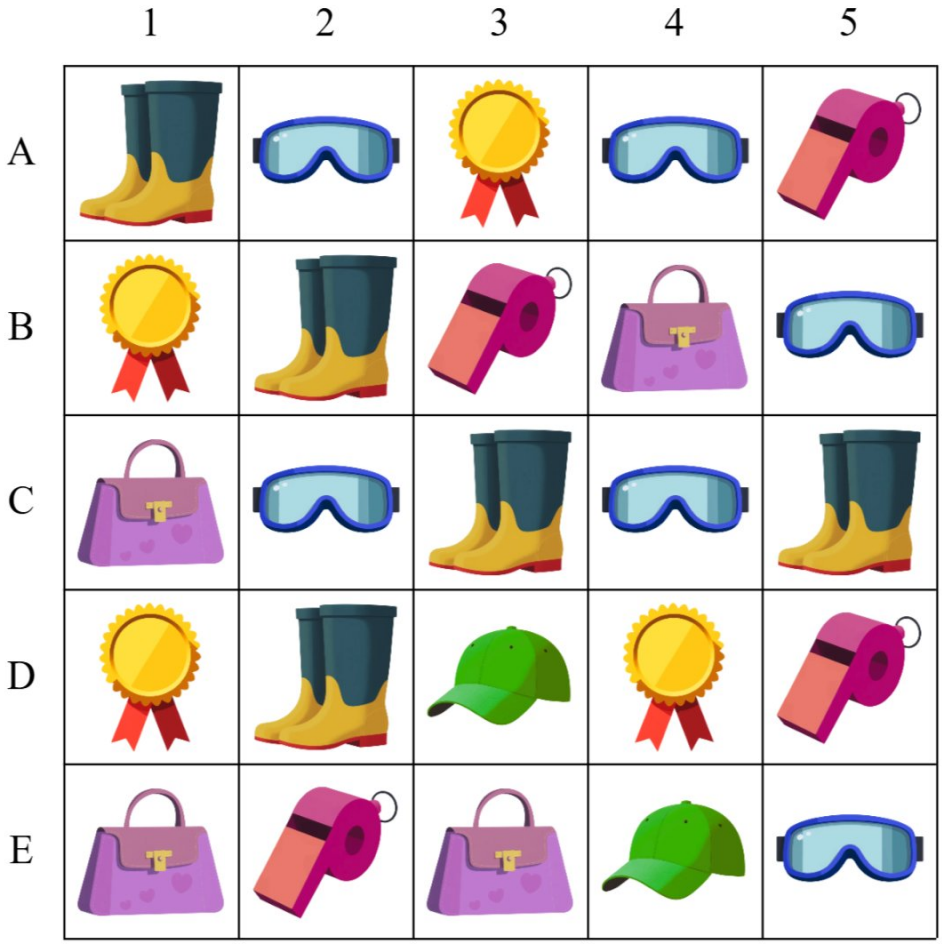

Börja vid C5.
Flytta norrut 2 rutor.
Flytta söderut 3 rutor.
Flytta västerut 3 rutor.
Flytta österut 3 rutor Var är skatten?

Made with LessonCraftStudio.com