Skattjakt

Följ ledtrådarna och hitta skatten!

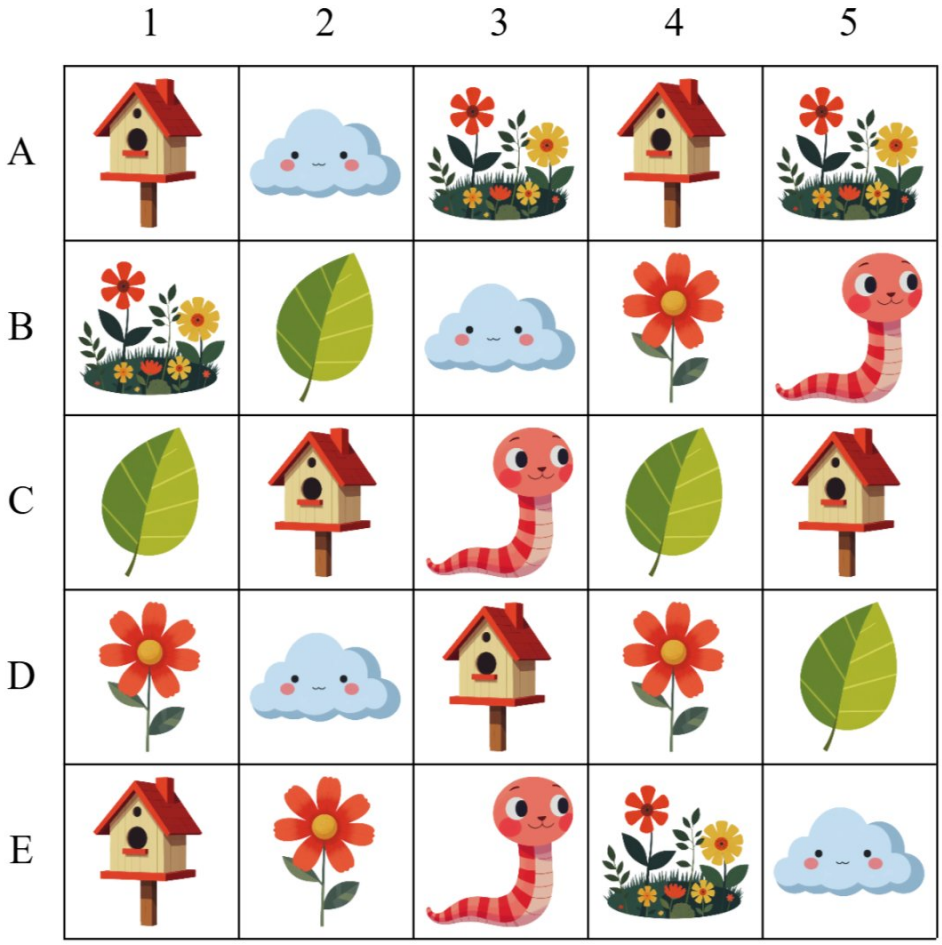

Börja vid C1.
Flytta österut 2 rutor.
Flytta västerut 1 ruta.
Flytta österut 2 rutor.
Flytta norrut 2 rutor Var är skatten?

Made with LessonCraftStudio.com