Skattjakt

Följ ledtrådarna och hitta skatten!

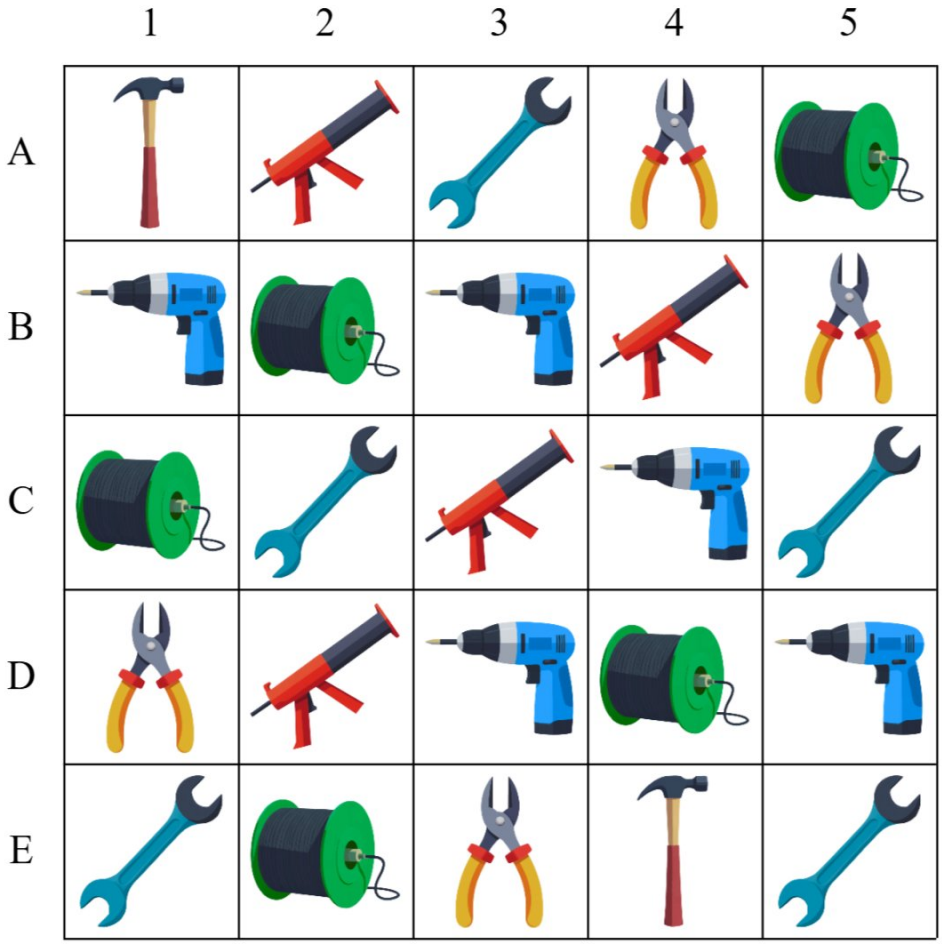

Börja vid A3.
Flytta söderut 2 rutor.
Flytta västerut 1 ruta.
Flytta norrut 2 rutor.
Flytta österut 3 rutor Var är skatten?

Made with LessonCraftStudio.com