Skattjakt

Följ ledtrådarna och hitta skatten!

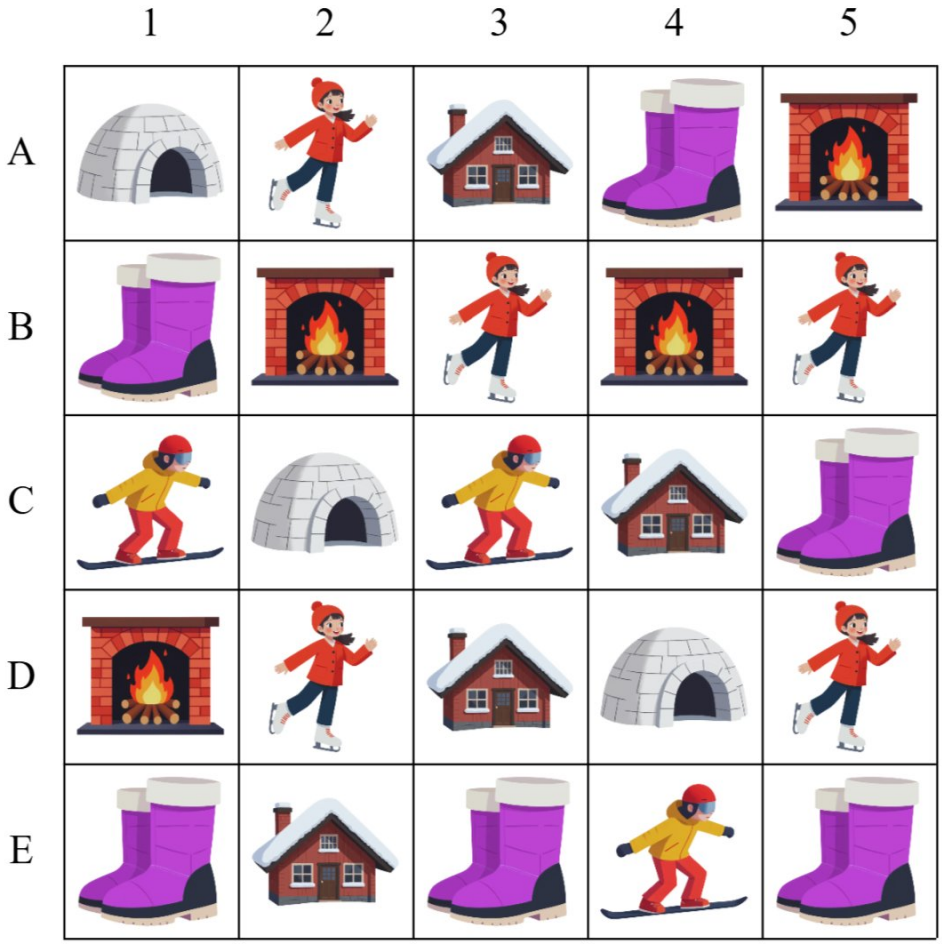

Börja vid E3.
Flytta västerut 2 rutor.
Flytta norrut 2 rutor.
Flytta österut 1 ruta.
Flytta norrut 2 rutor Var är skatten?

Made with LessonCraftStudio.com