# Skattjakt

## Följ ledtrådarna och hitta skatten!

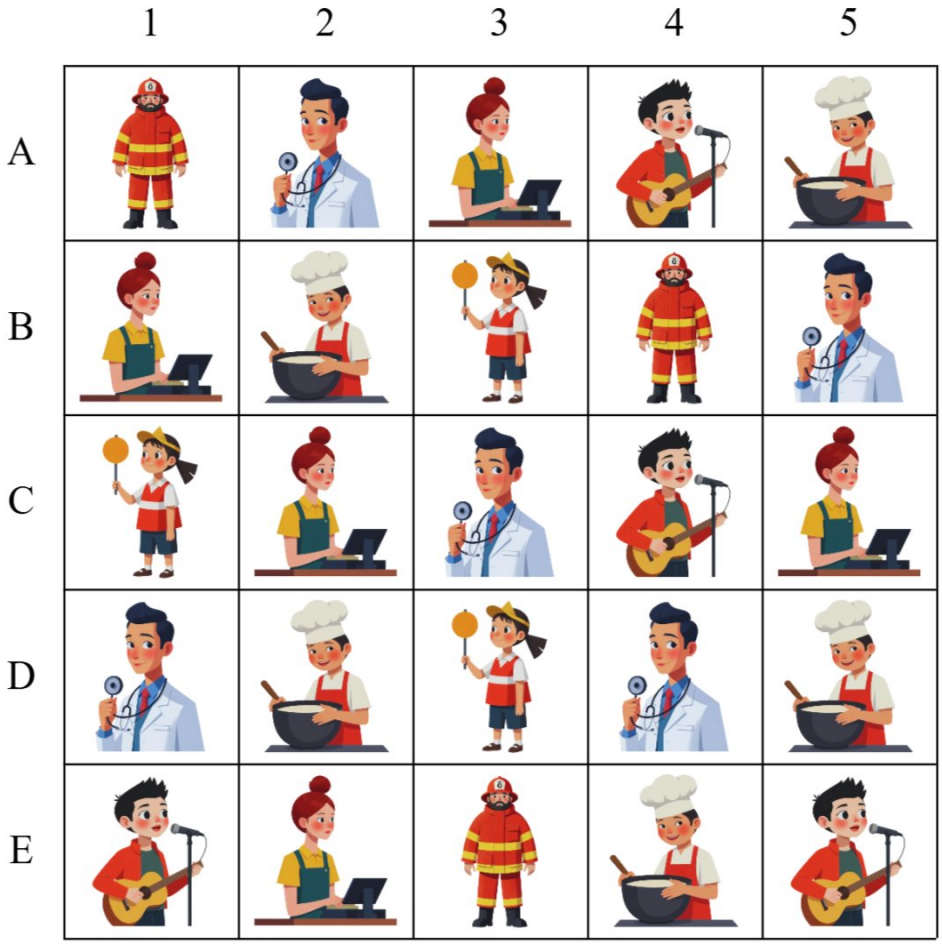

Börja vid E1.
Flytta norrut 1 ruta.
Flytta norrut 2 rutor.
Flytta österut 3 rutor.
Flytta västerut 1 ruta Var är skatten?

Made with LessonCraftStudio.com